Défi Maths 2 Cp Année 2019/2020

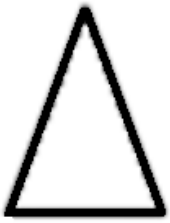

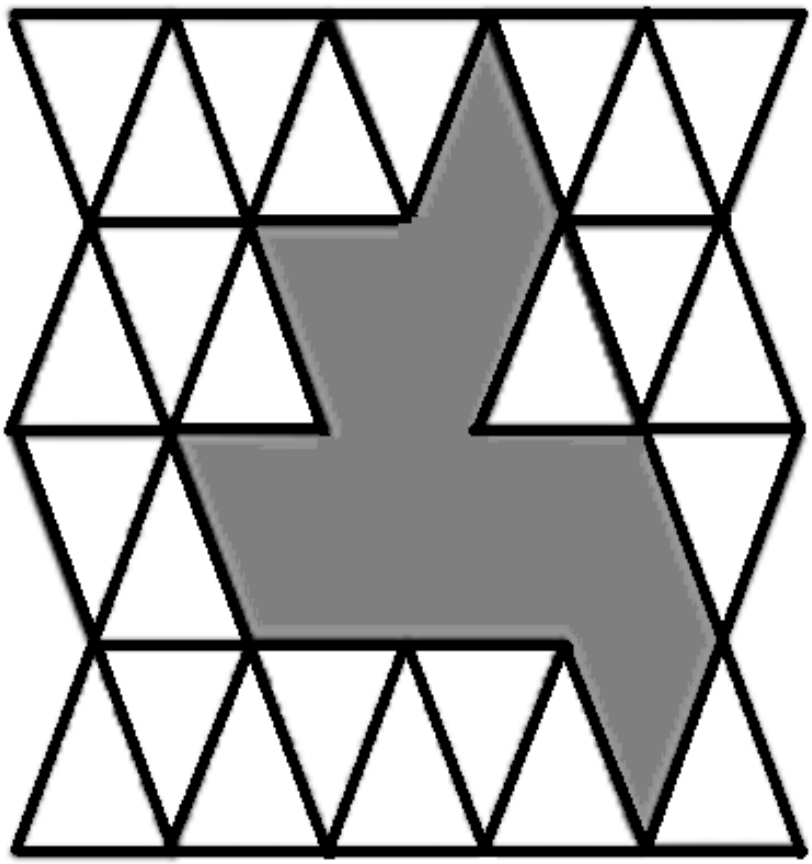

1

Le bouche trou :

Combien de triangles faut-il pour boucher le trou ?

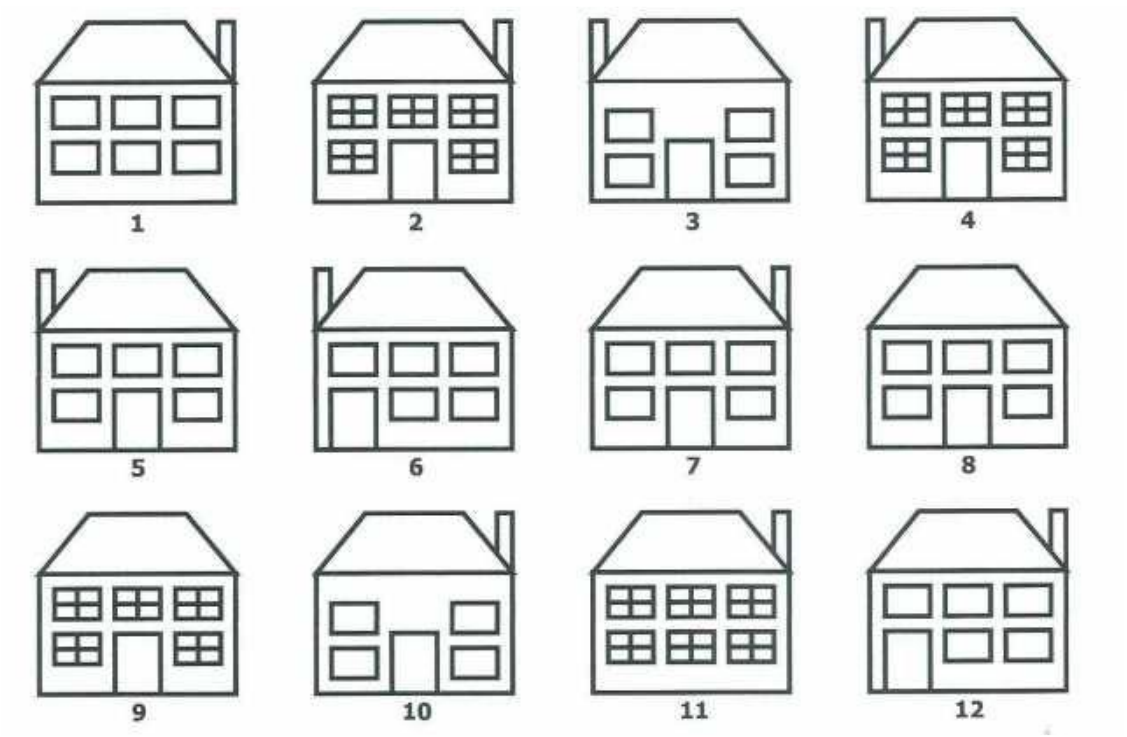

2

La maison de Julie !

La maison de Julie a 5 fenêtres.

- Il n'y a pas de petits carreaux aux fenêtres.
- La porte est à gauche.
- La cheminée est à droite.

Trouve la maison de Julie. Indique son numéro.

Les nombres à deux chiffres !

Trouve les 6 nombres à 2 chiffres que tu peux écrire avec les étiquettes suivantes :

1	2	3

4 Les sauts de lapin.

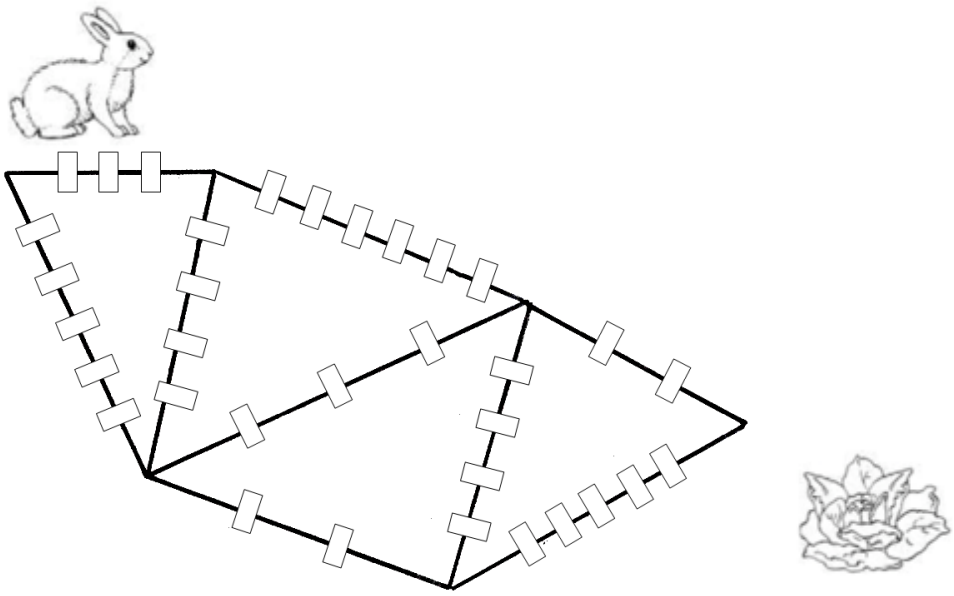

Pour aller manger la salade, le lapin choisit le chemin avec le moins d'obstacles à sauter.
Trouve le chemin choisi par le lapin. Combien d'obstacles doit-il sauter ?

DEFI MATH

DEFI N°2 CP
Fiche réponse

1. Le bouche trou

Il faut ……triangles.

2. La maison de Julie

La maison de Julie est la maison numéro ……

3. Les nombres à 2 chiffres

Les 6 nombres sont :

4. Les sauts de lapin

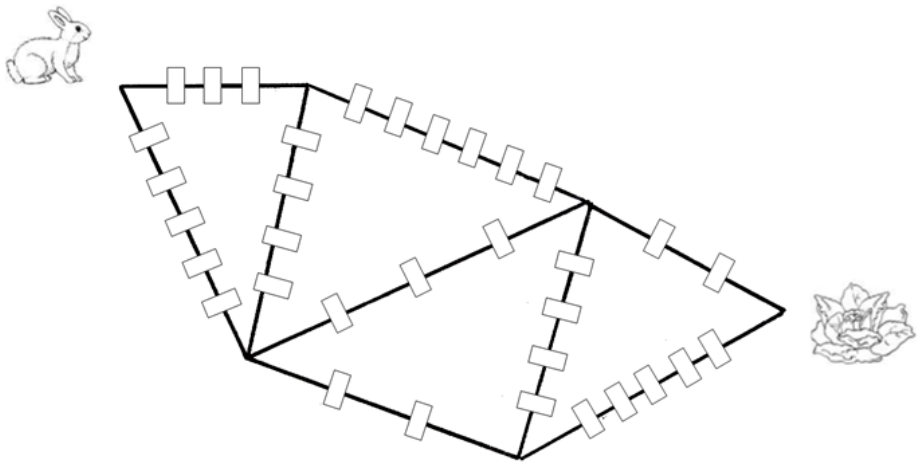

AIDE : Le bouche trou.

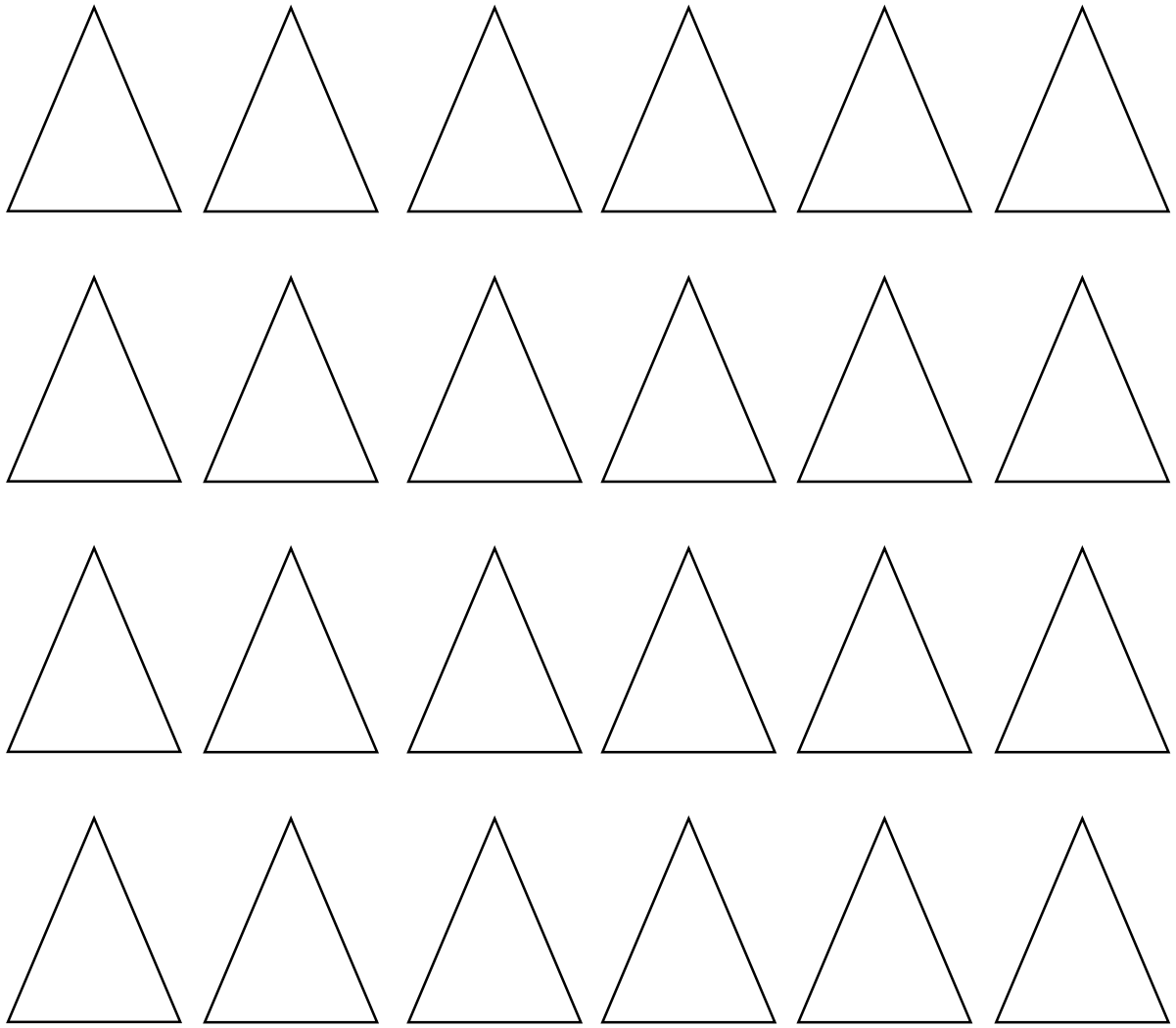

Triangles à découper :

Aide : La maison de Julie

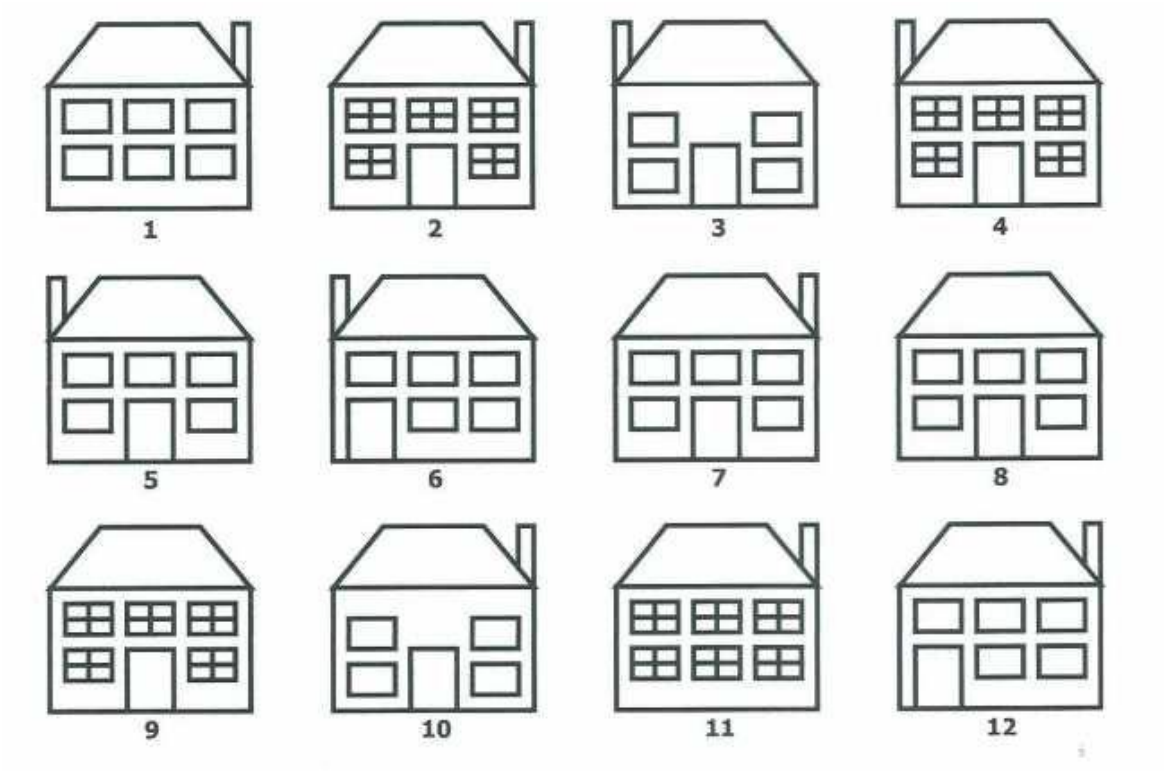

Barre les maisons qui ne sont pas celle de Julie.

Aide : Les sauts de lapin

Tu peux essayer plusieurs chemins.

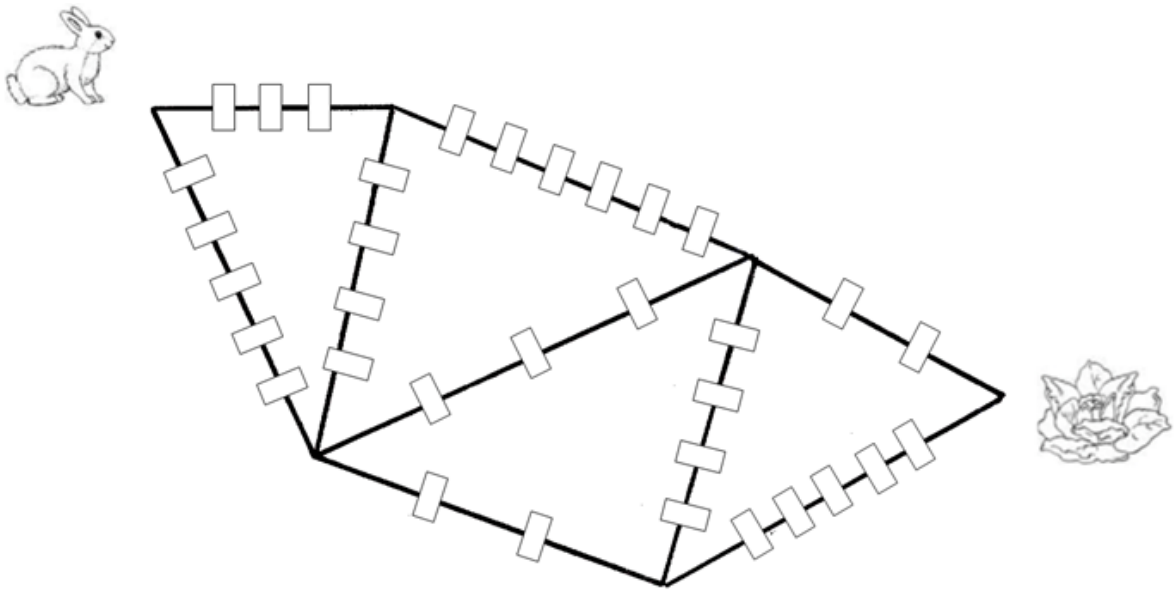

Colorie les obstacles des différents chemins choisis.

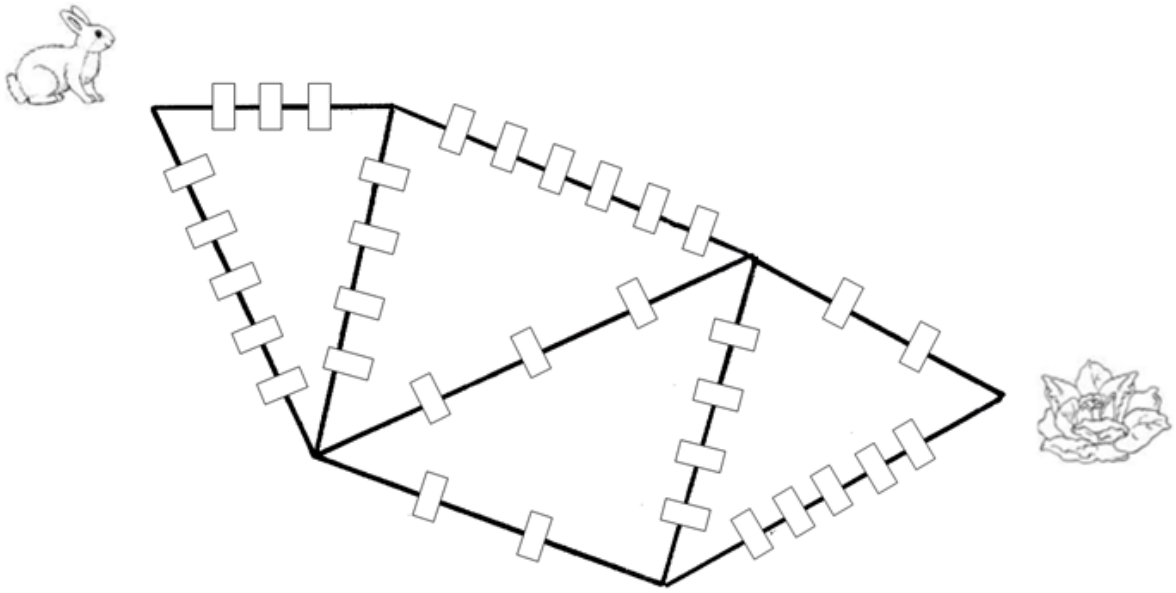